Album : Les deux maisons prénom :……

GS Tableau à 2 entrées : nombre et formes (maisons différentes)

COMPLETER POUR VALIDER LE TABLEAU CI-DESSOUS

	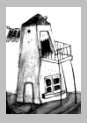	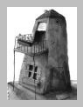	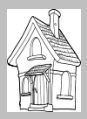
4	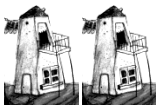	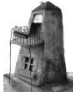	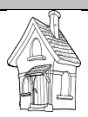
3	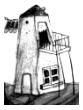	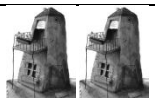	
5	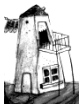	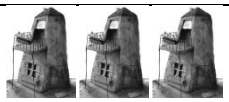	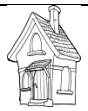
2	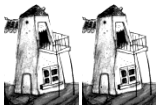		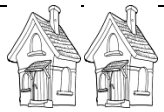

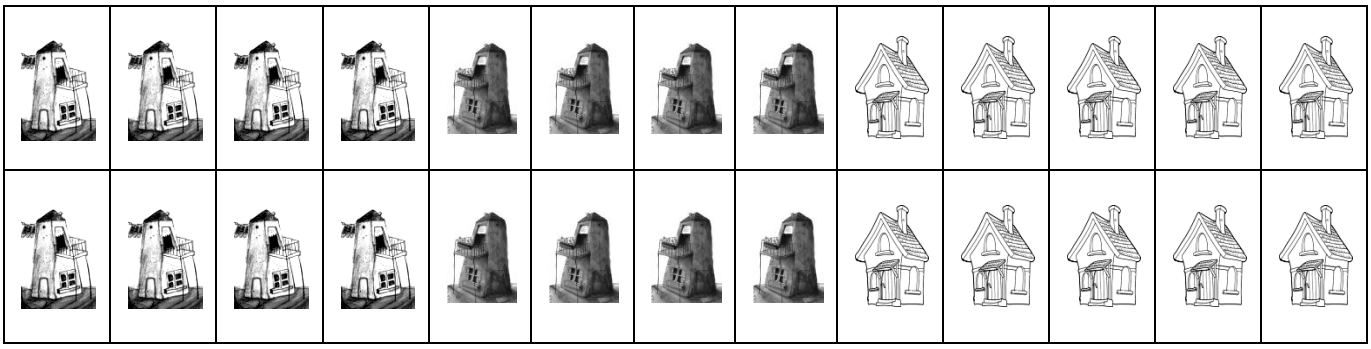

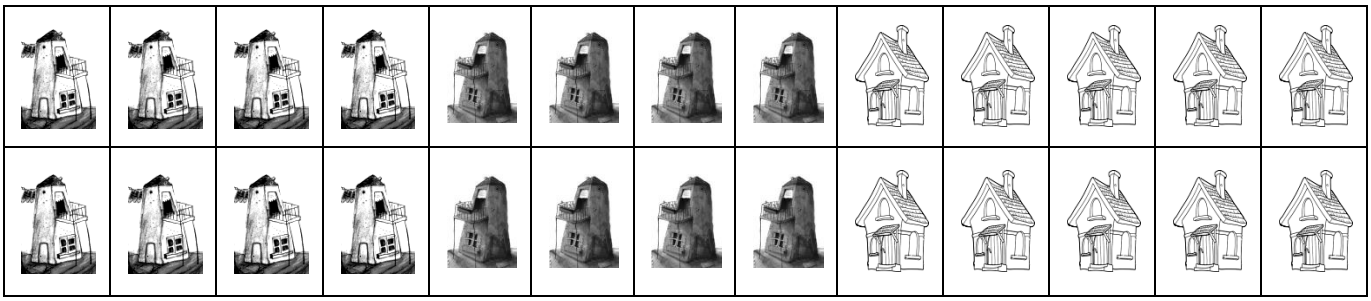

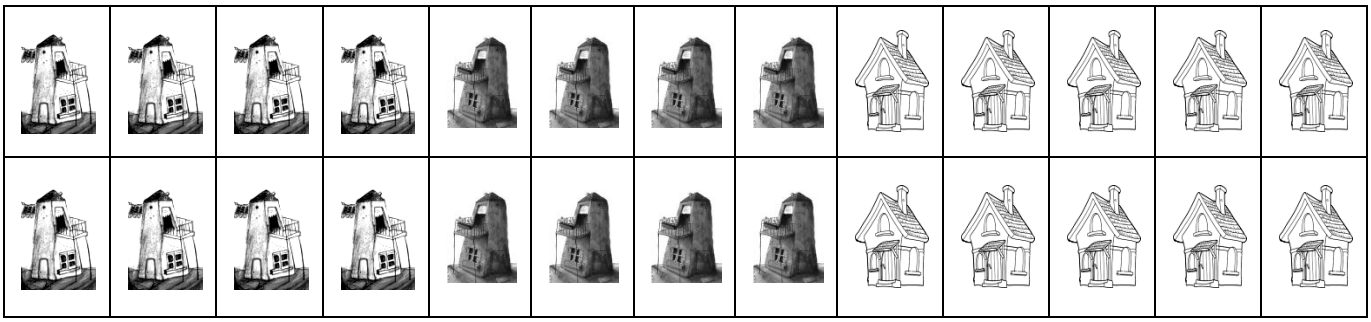

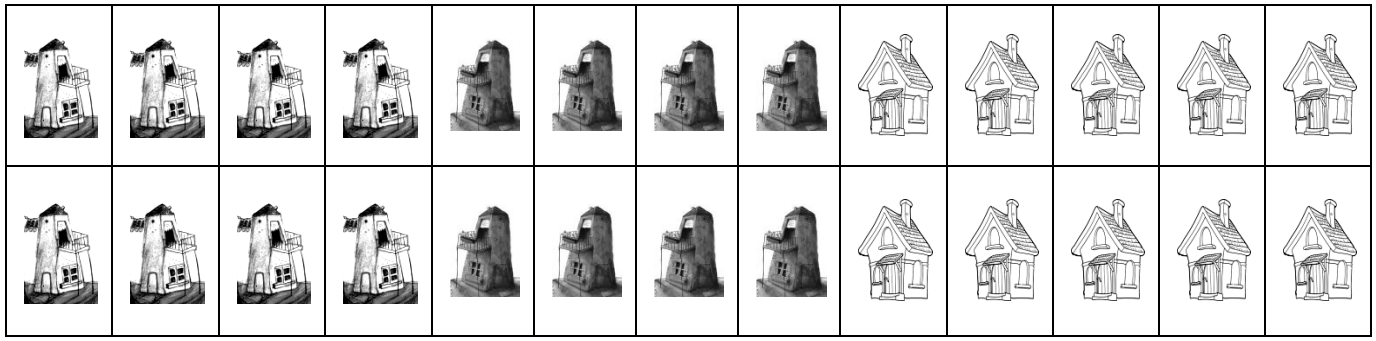

Découpes pour 4 élèves :