Devoir N° 3

Des constructions à base de quarts de cercles de trois tailles différentes

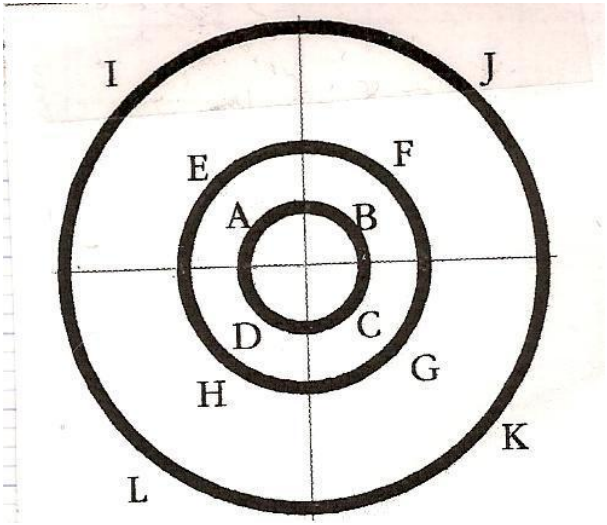

I] Figure repère : observation, résultats dans un tableau codé

Chaque quart de cercle dans une position précise
a comme nom une lettre de l'alphabet.

II] Reconnaître et nommer : Par l'utilisation de la figure repère, indiquer la lettre code de chaque quart de cercle pour chaque figure.

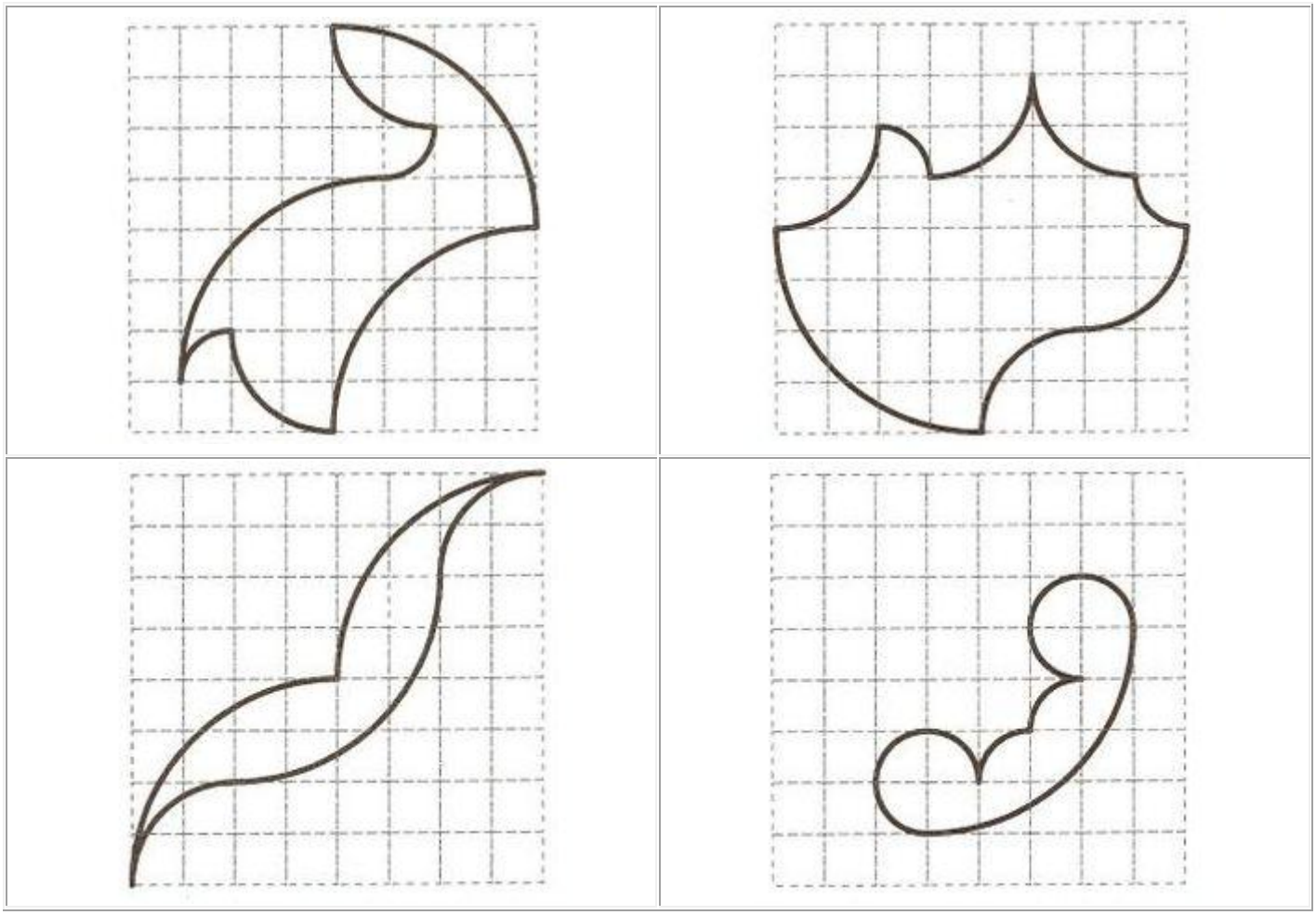

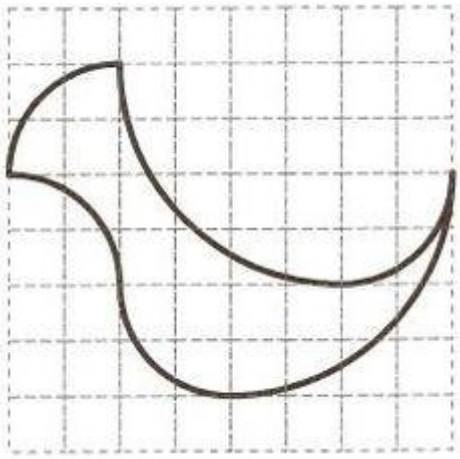	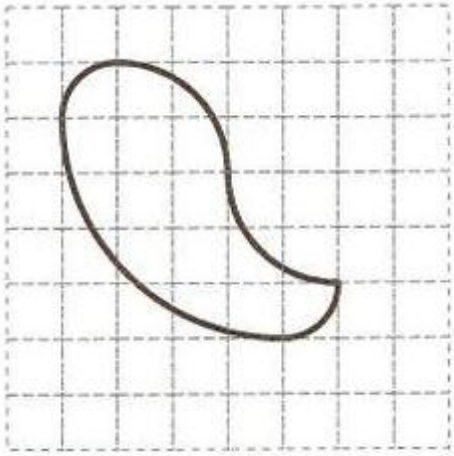
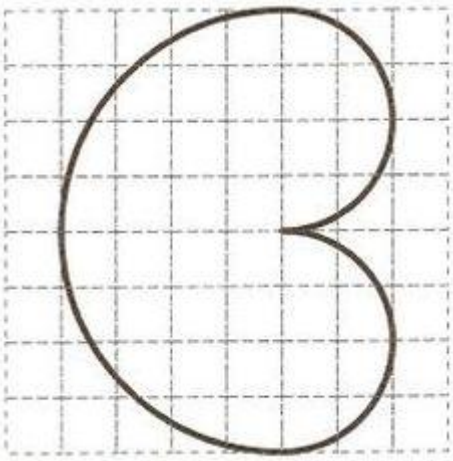	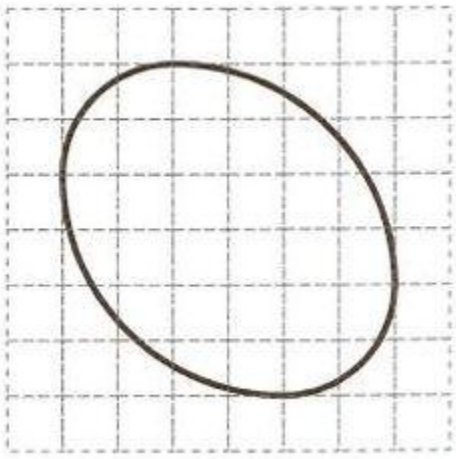
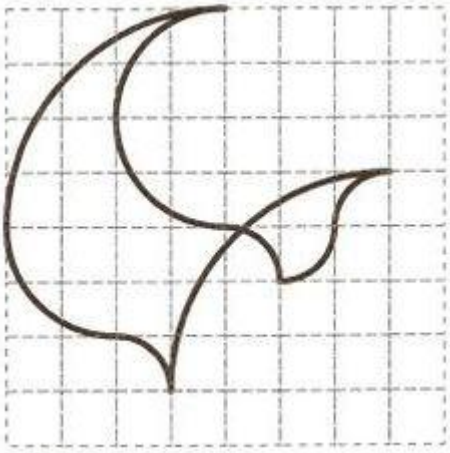	Ces neufs figures sont construites en utilisant des quarts de cercles correspondant à la figure repère. Coder chaque partie de ces figures avec la lettre qui convient.

III] Reproduire : Les figures de la question II, agrandies deux fois

IV] Créer dessiner : Utiliser les formes de bases (*quarts de cercle*) pour inventer et produire deux nouvelles figures.

Pour ce devoir, la présentation et le respect des consignes comptent pour la moitié de la note finale